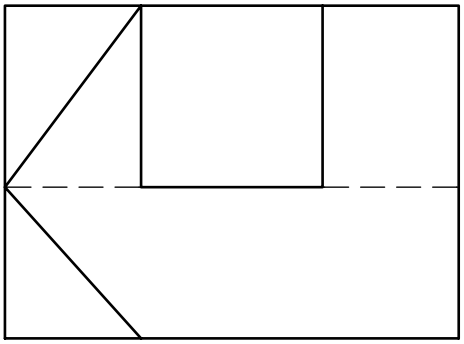

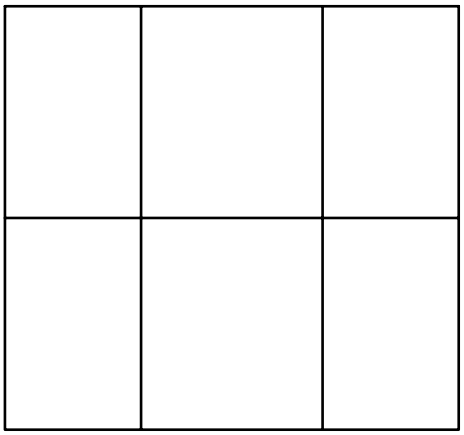

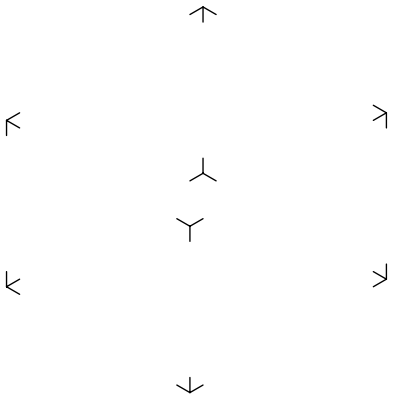

Dibujar las vistas que faltan en cada caso y acotar las piezas en sus vistas.

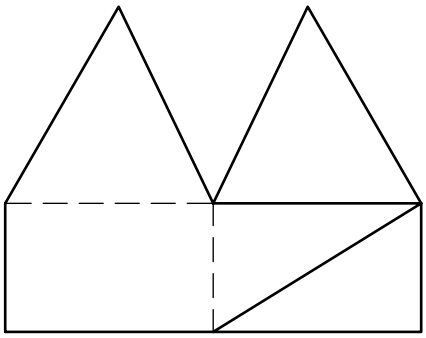

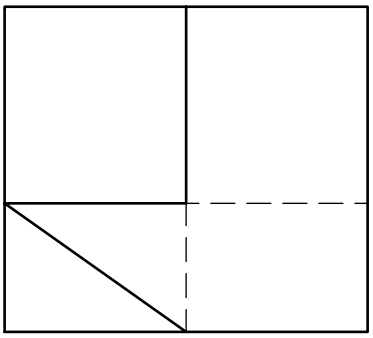

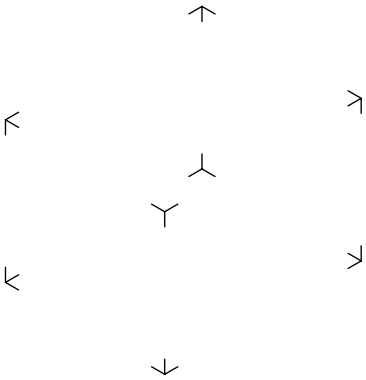

Para facilitar el estudio, se dan los vértices en dibujo isométrico (escala 1:2) del paralelepipedo donde está inscrita la pieza

2009-2010

Obtención de vista que falta 2

CURSO

BT II 3.6

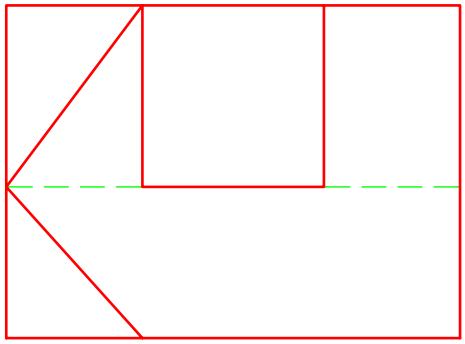

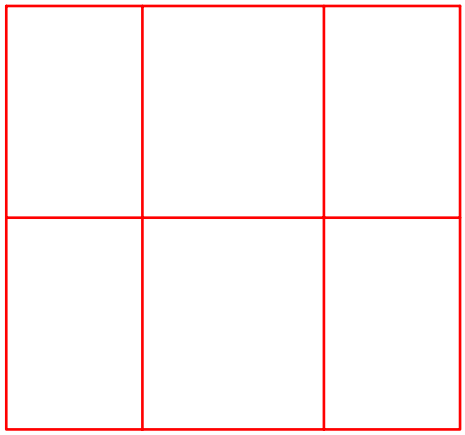

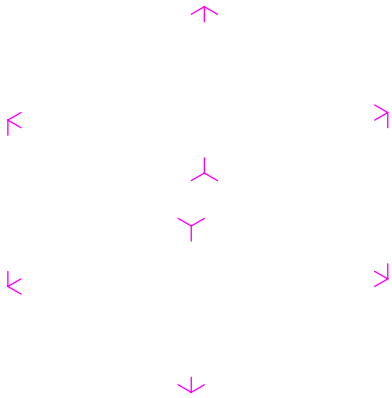

Dibujar las vistas que faltan en cada caso y acotar las piezas en sus vistas.

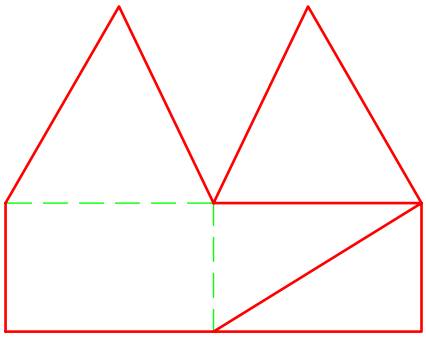

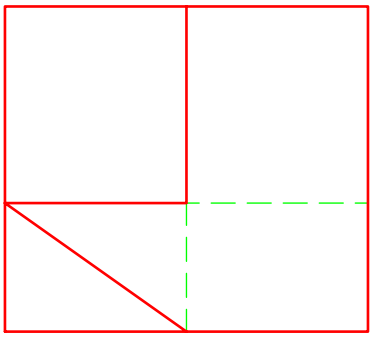

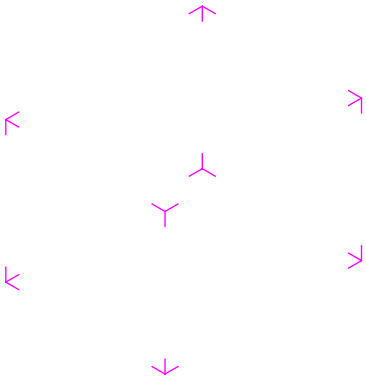

Para facilitar el estudio, se dan los vértices en dibujo isométrico (escala 1:2) del paralelepipedo donde está inscrita la pieza

Obtención de vista que falta 2

CURSO

BT II 3.6