1

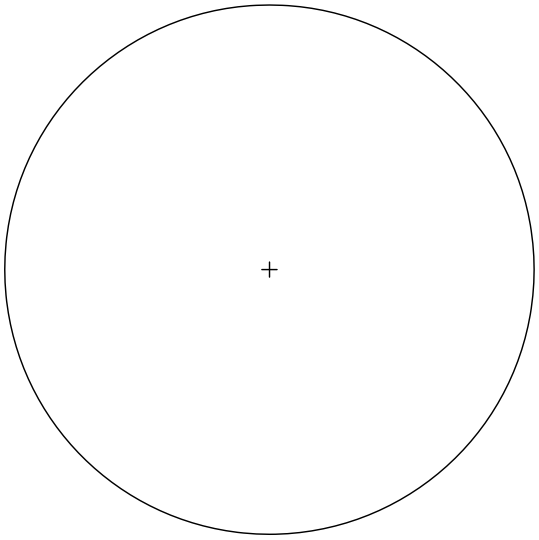

Dibujar el pentágono regular inscrito en la circunferencia O.

2

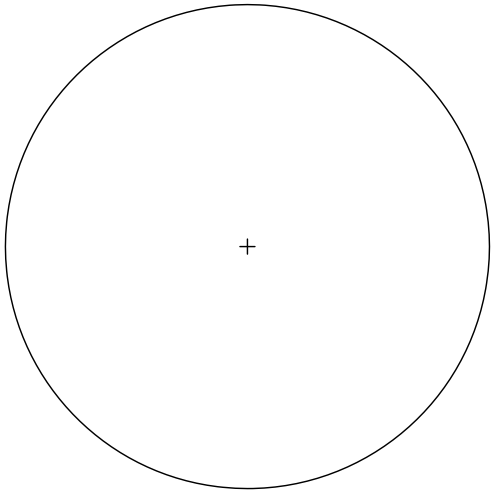

Dibujar el eneágono regular inscrito en la circunferencia O.

3

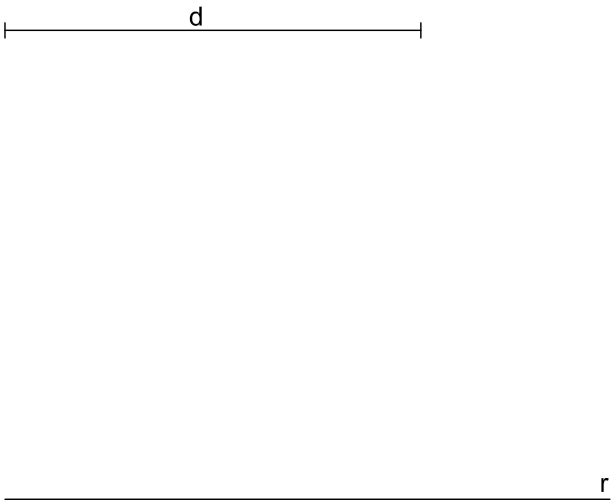


Dibujar el hexágono regular, cuya distancia entre lados paralelos es, d.

4

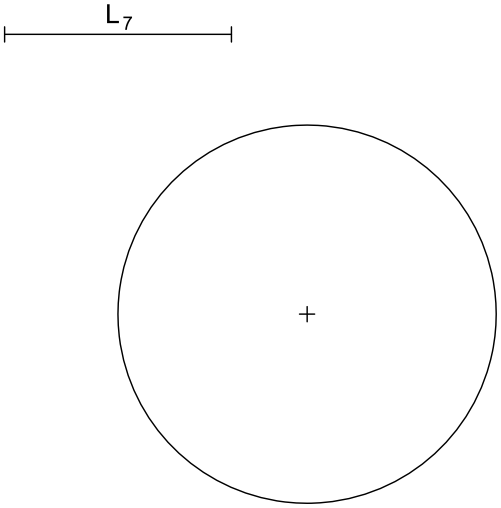


Dibujar el heptágono regular de lado $l_7$. Utilizar el procedimiento de semejanza.

5

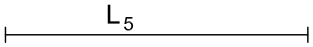


Dibujar el pentágono regular de lado l.

6

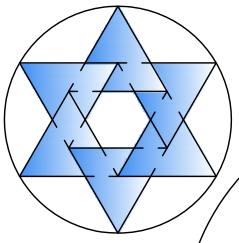

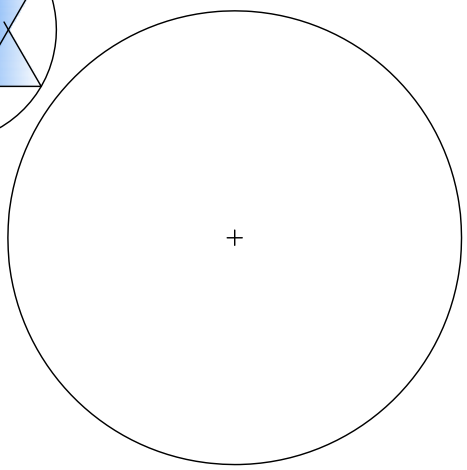

Dibujar en la circunferencia dada, el esquema mostrado en la parte superior izquierda.

2014-2015

# Polígonos regulares

| BT I-1.9 | Nombre: | Nota: |
|---|---|---|